انشطتي في الاعداد

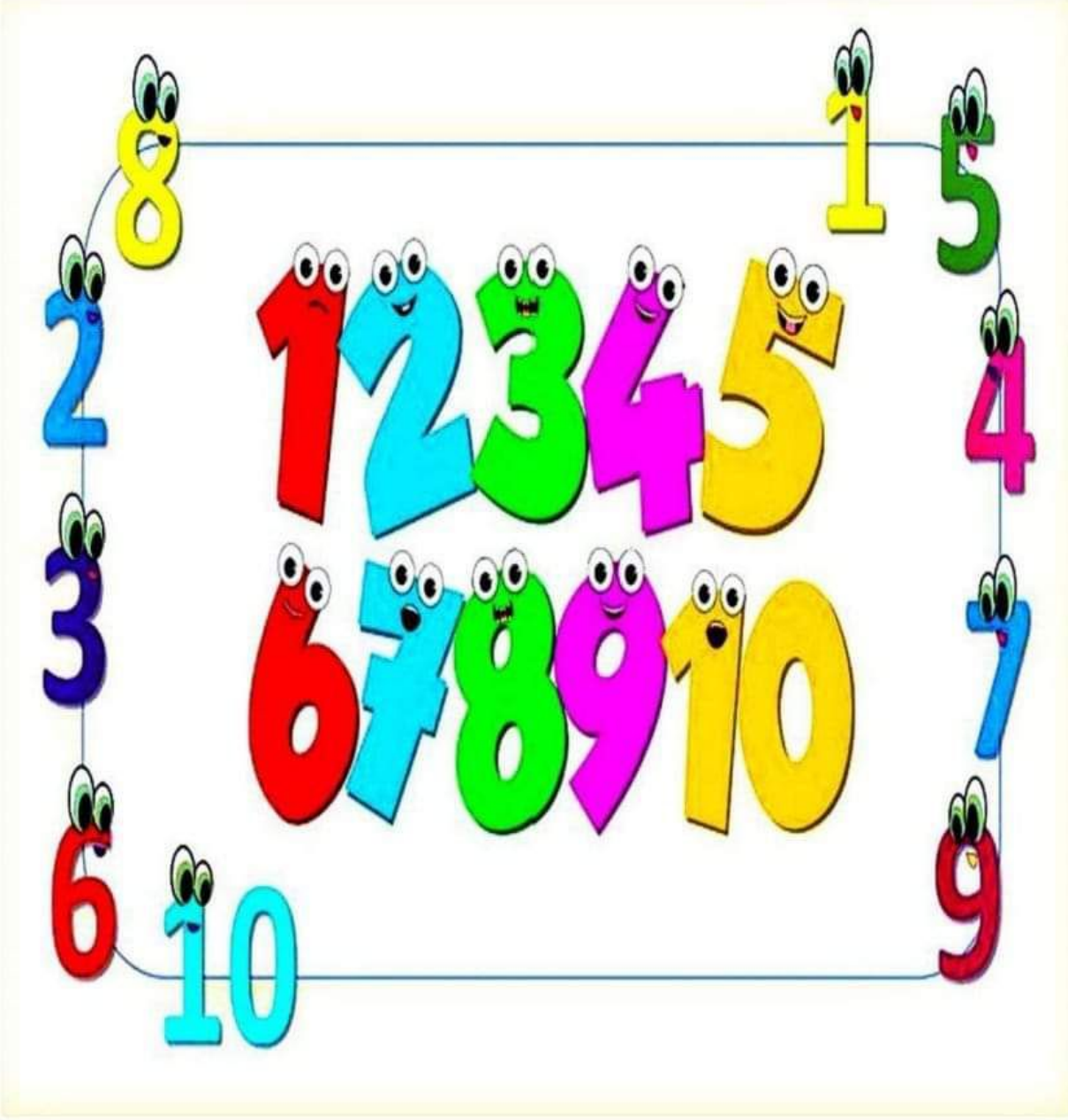

هيا نتعلم

مراجعة الرقم 1

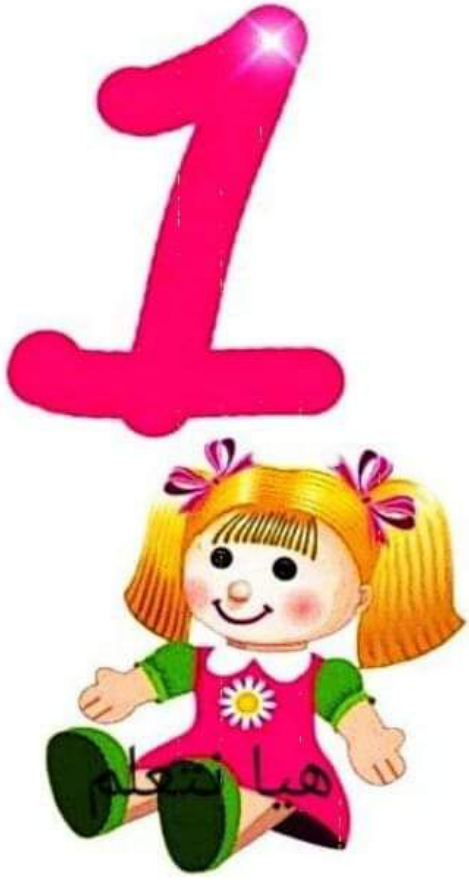

وَاحدٌ

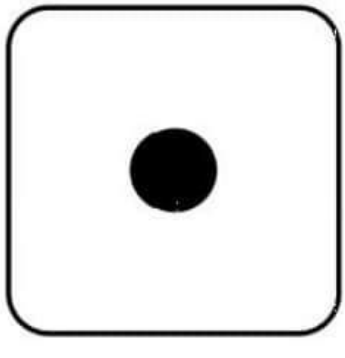

هيا نتعلم

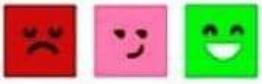

* أتَعَرَّفُ الرَّقْمَ 1 ثُمَّ أَلَوِّنُهُ.

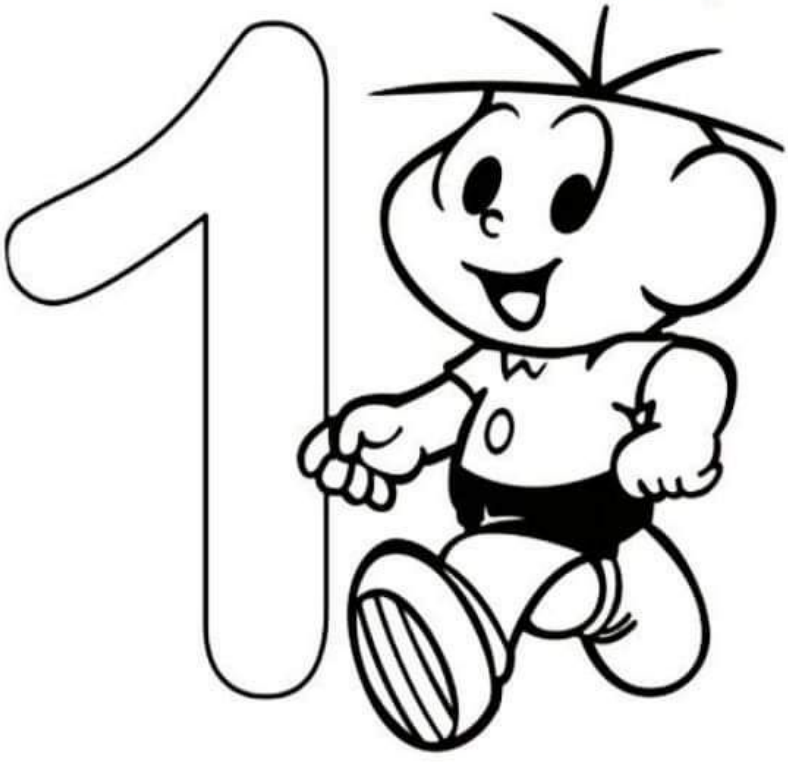

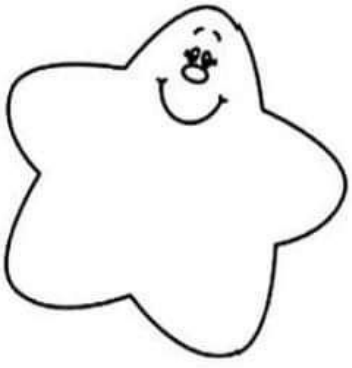

1 1

هيا نتعلم

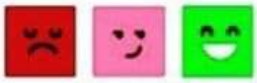

أكوّن مجموعات كمّها 1:

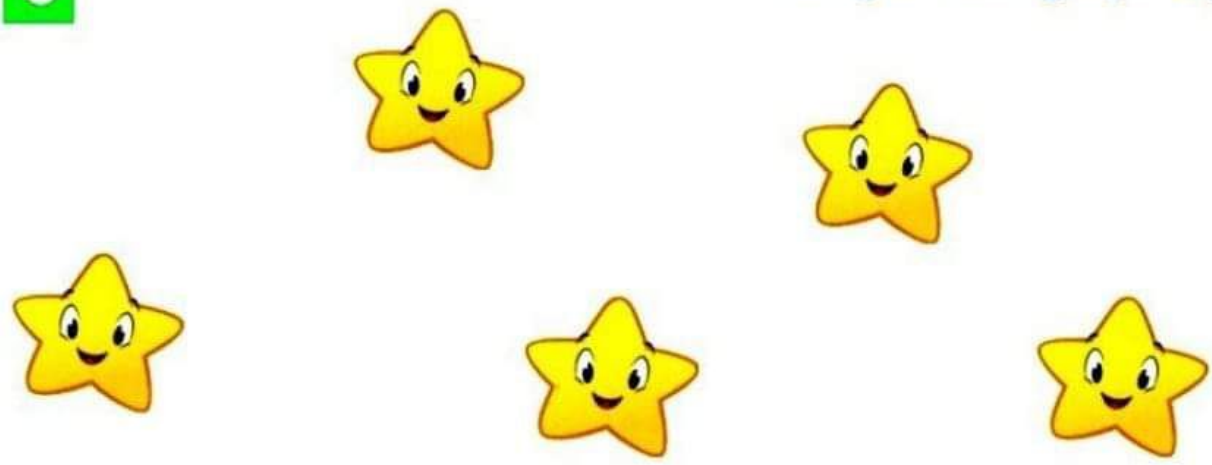

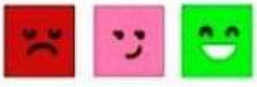

ألوّن عناصر كلّ مجموعة تحتوي على عنصر 1:

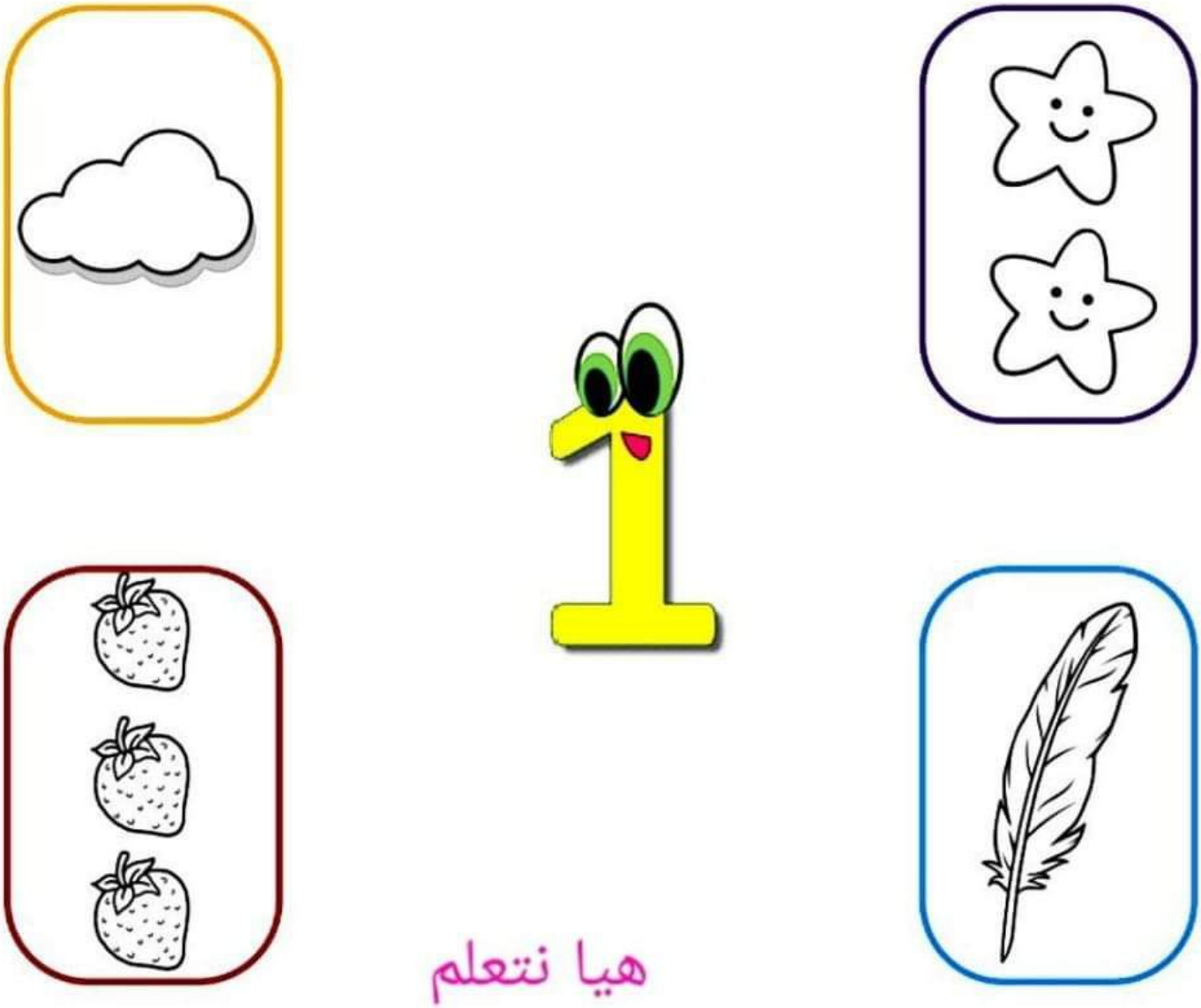

هيا نتعلم

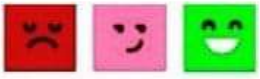

آلون على قدر العدد الّمكتوب:

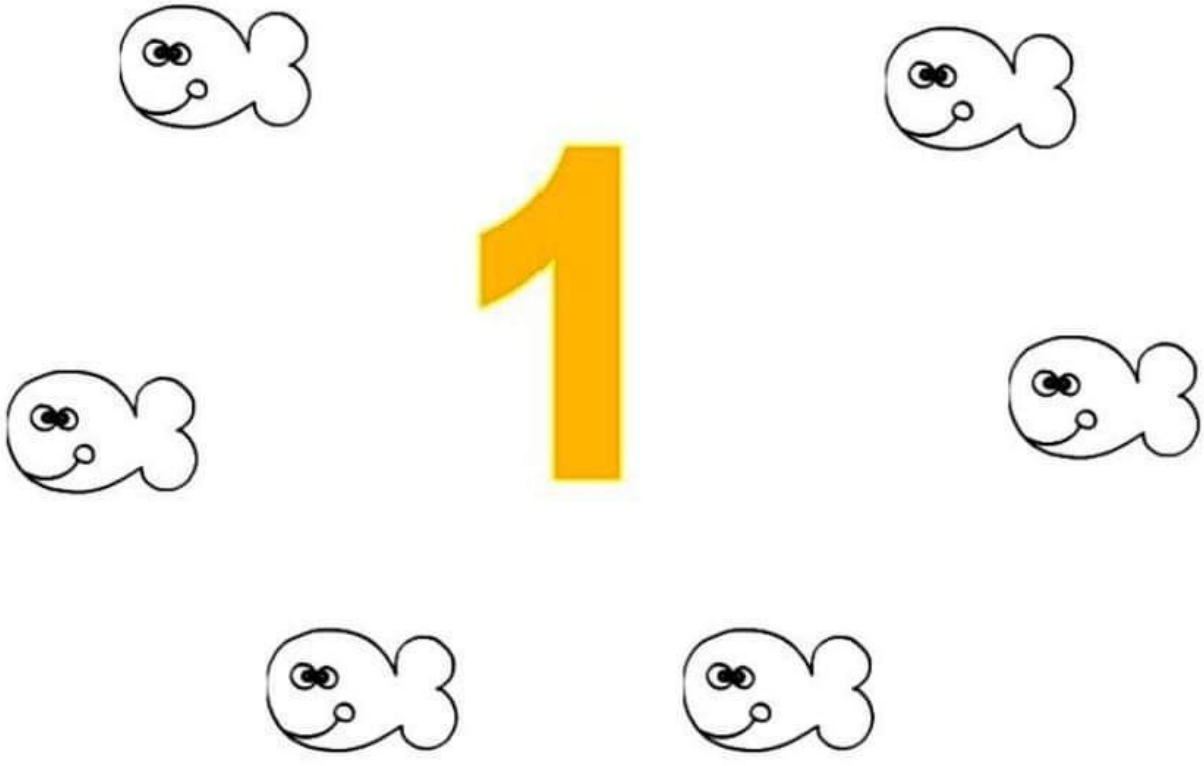

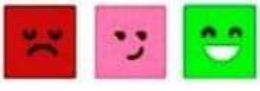

أرسم تفاحا في الشّجرة على قدر الرّقم الْمكتوب:

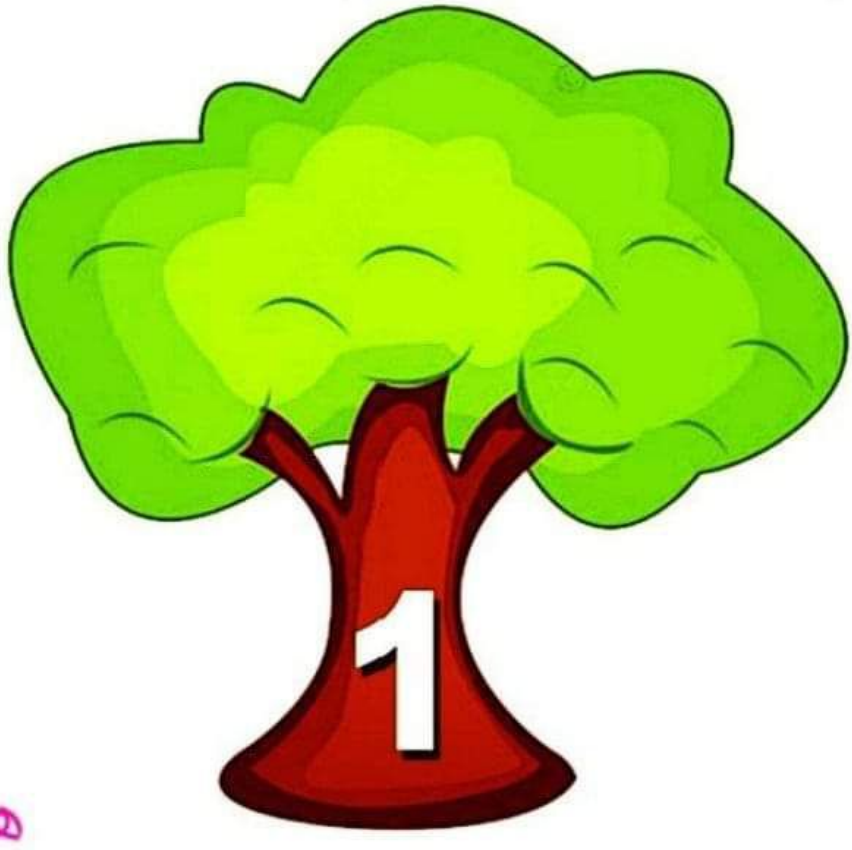

هيا نتعلم

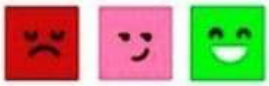

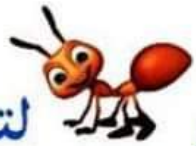

أعيد رسم مسار لتصل إلى المجموعة التي تحتوي واحدة:

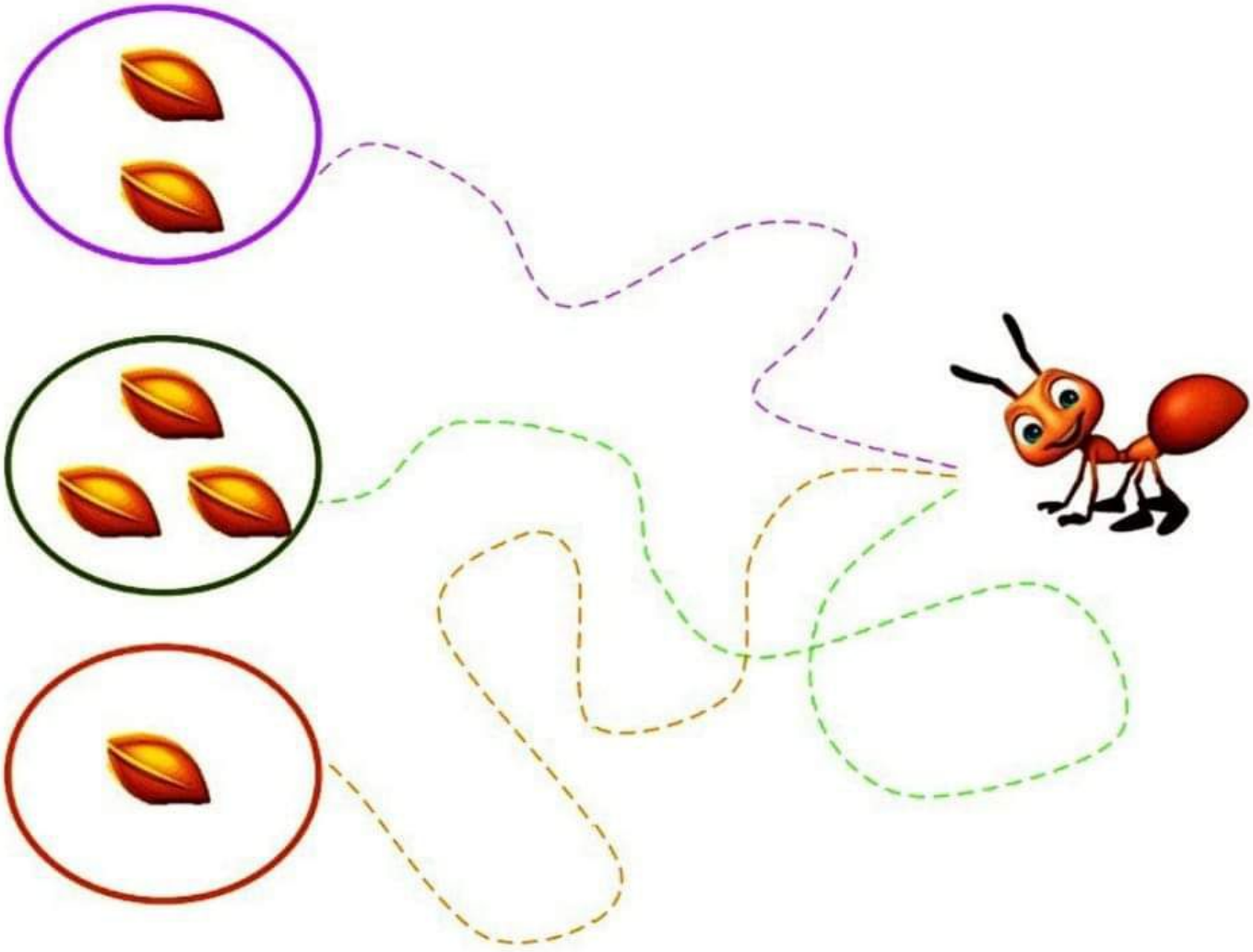

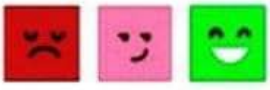

أتّبع النّقاط لأكتب رقم واحد:

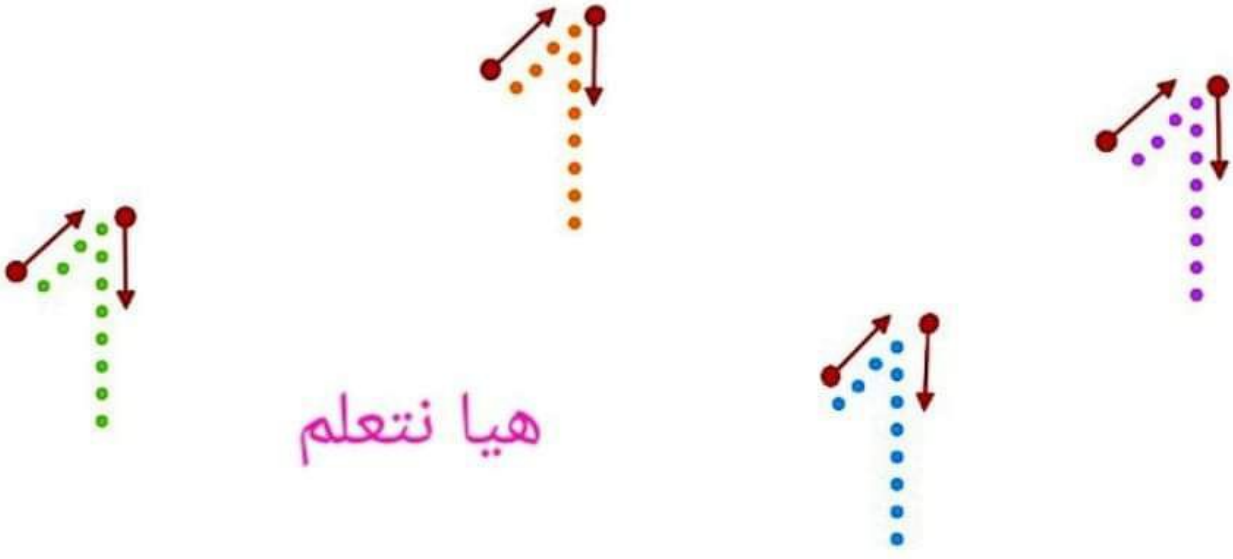

هيا نتعلم

أكوّن مجموعات كمّها 1:

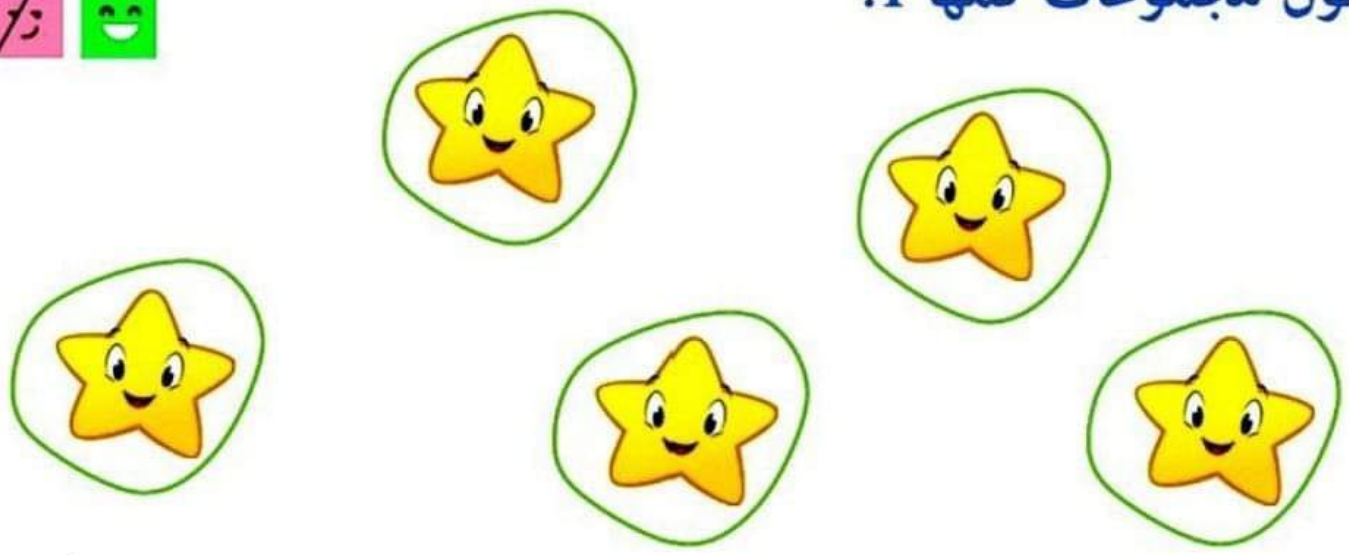

ألوّن عناصر كلّ مجموعة تحتوي على عنصر 1:

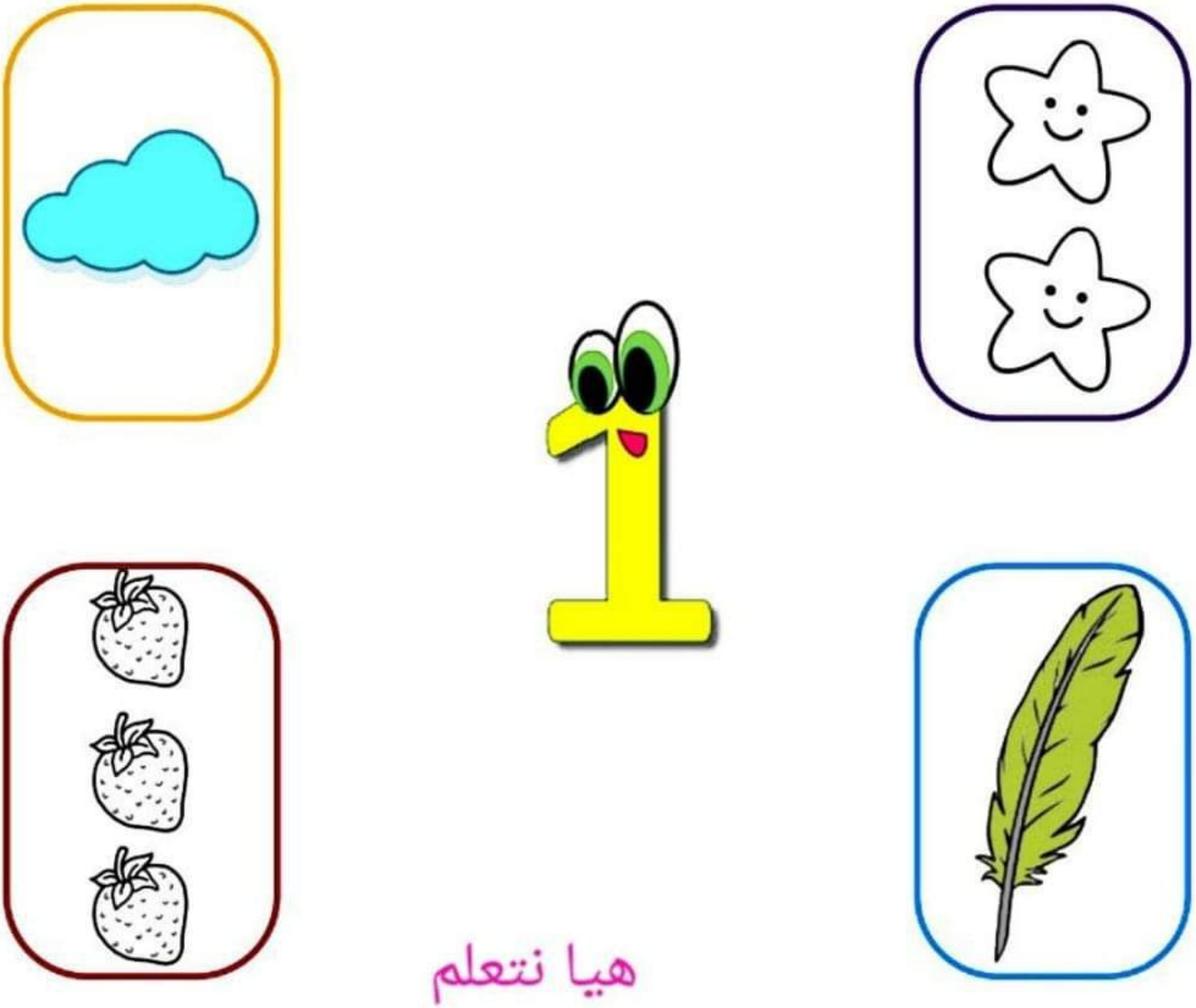

هيا نتعلم

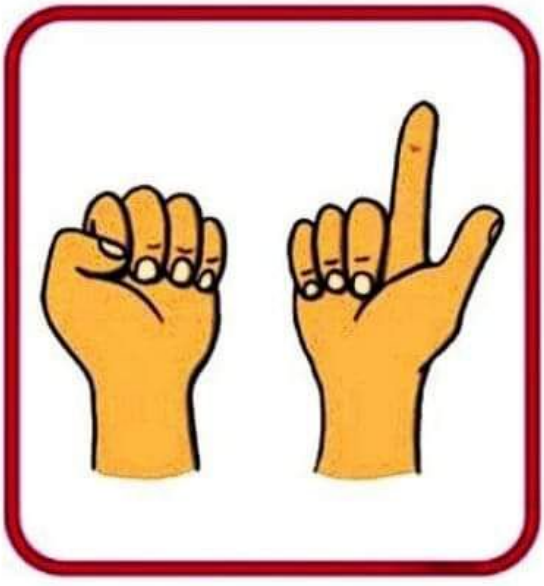

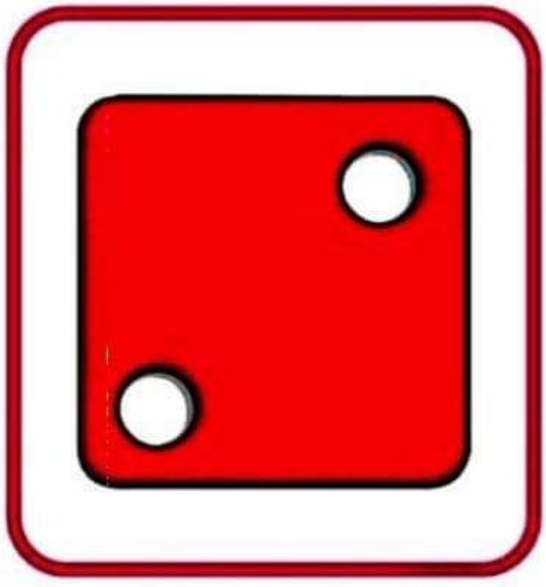

أَتَعَرَّفُ عَلَى رَقْم 2:

اثنان

2

هيا نتعلم

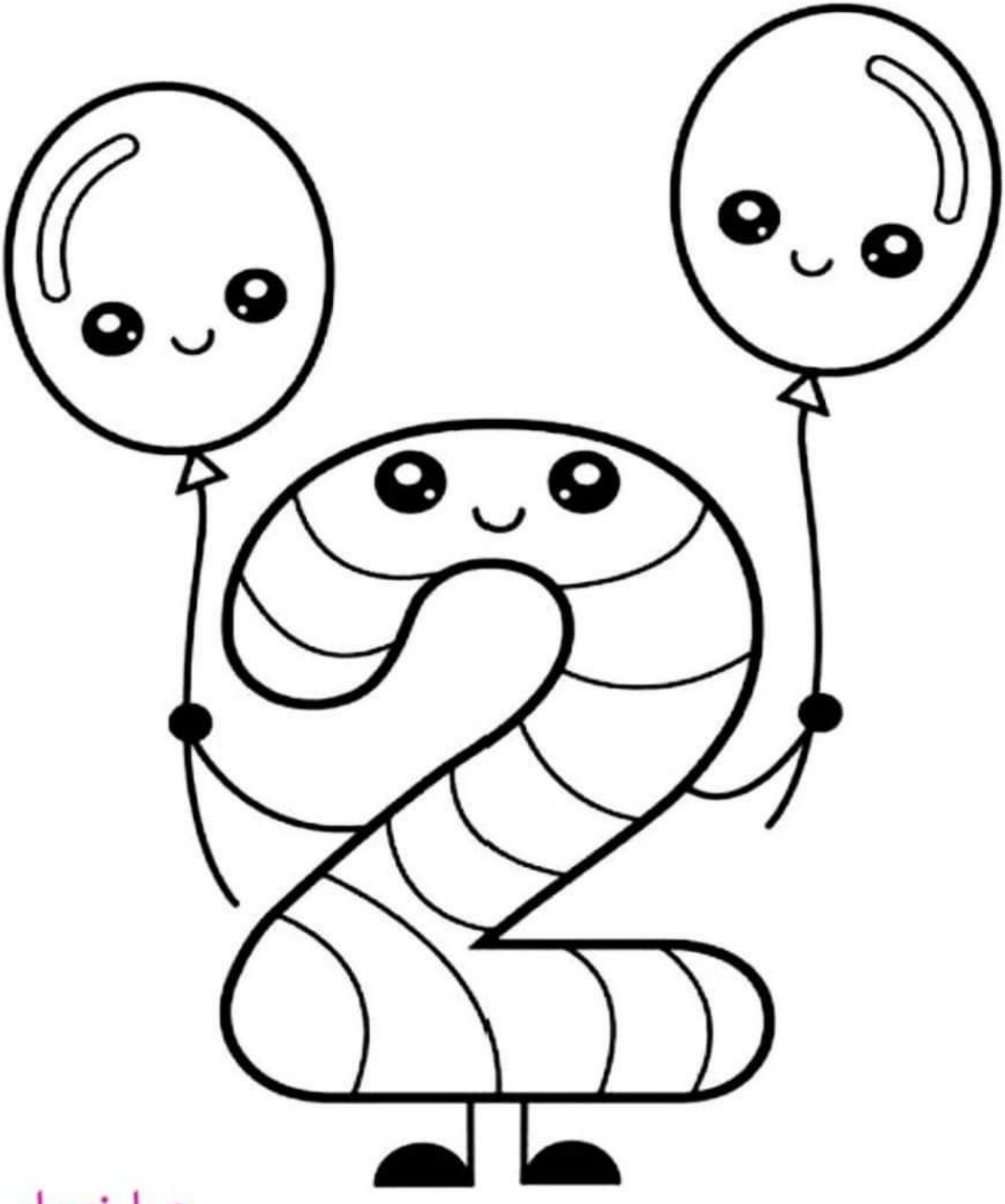

أتَعَرَّفُ وَ ألَوّنُ رَقْم 2:

هيا نتعلم

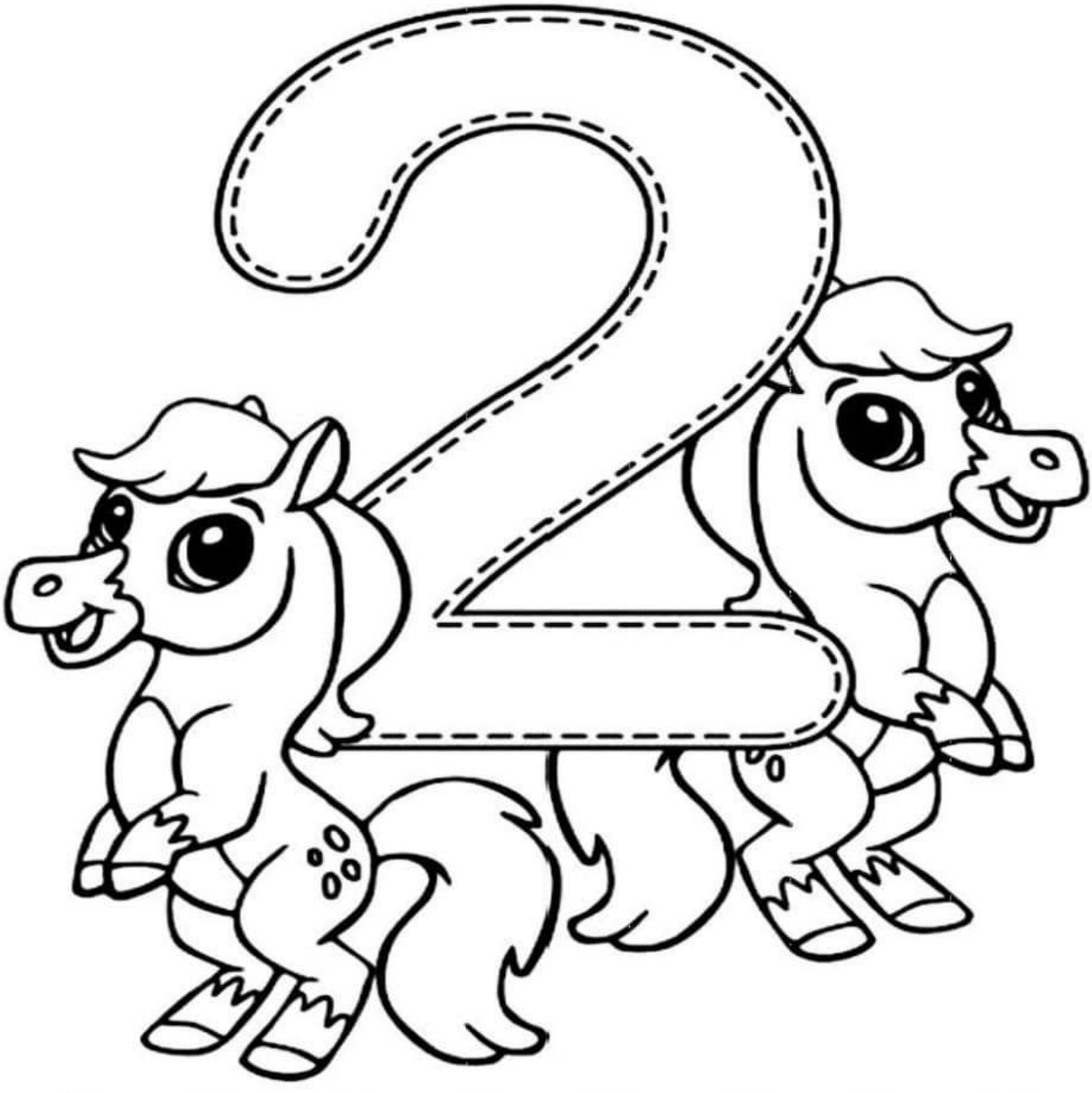

أَتَعَرَّفُ وَأُلَوِّنُ رَقْمَ 2 ثُمَّ أُحَاوِلُ كِتَابَتَهُ:

2 2 2 2 2 2 2 2

هيا نتعلم

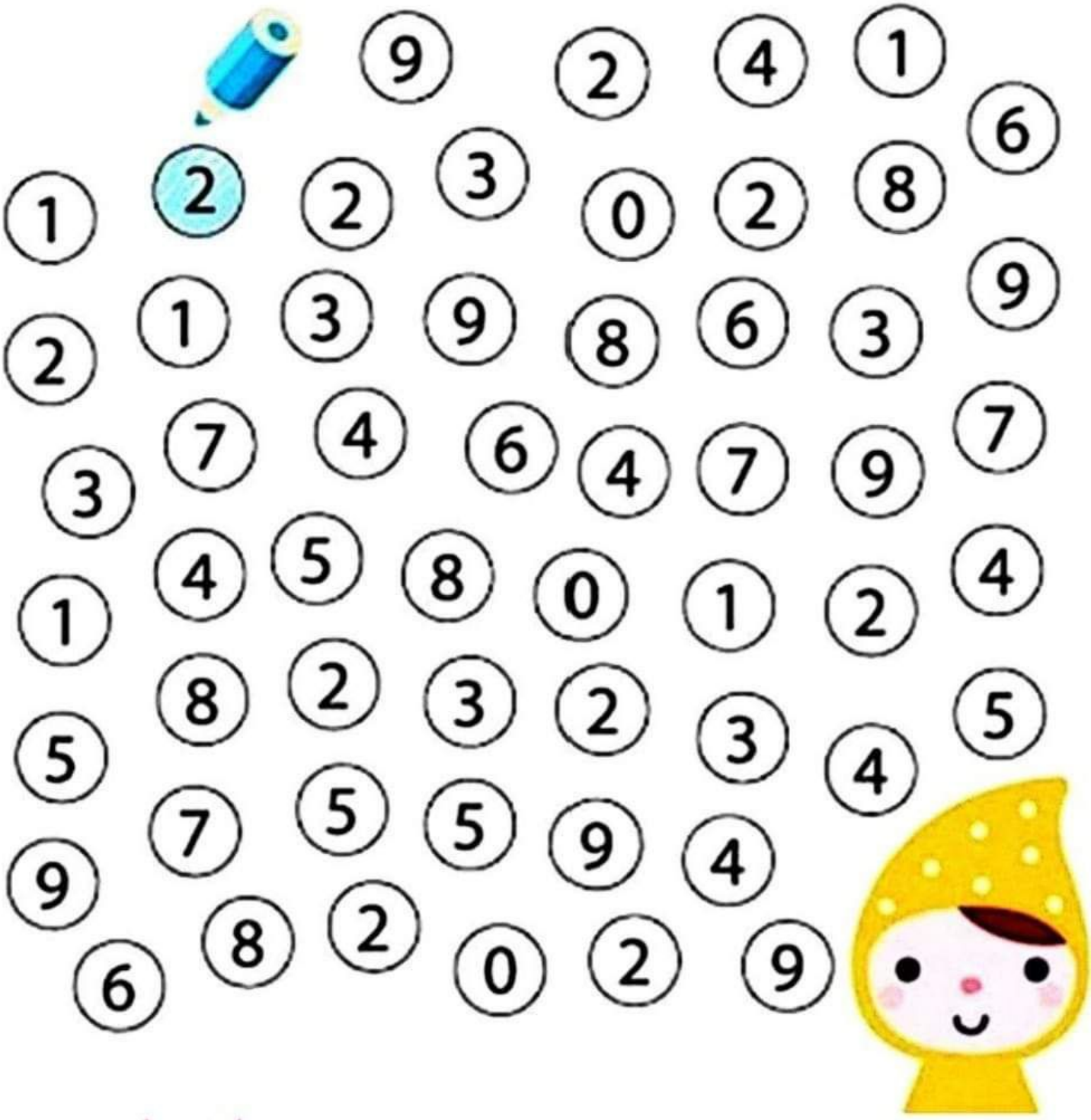

أَلَوِّنُ رَقْمَ 2:

هيا نتعلم

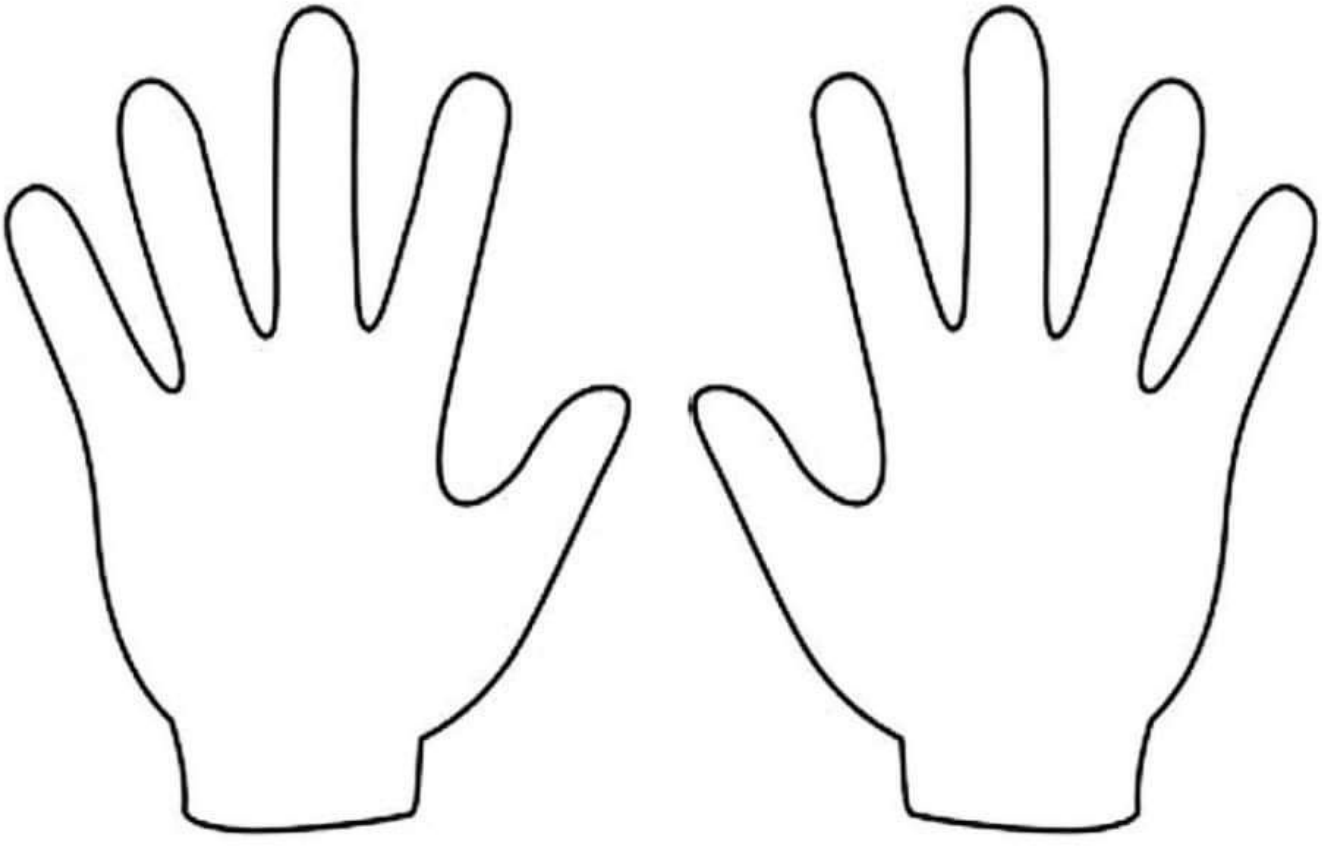

أَلوّنُ عَدَد الأَصَابع اَلَّتِي تُمَثّلُ رَقْم 2:

هيا نتعلم

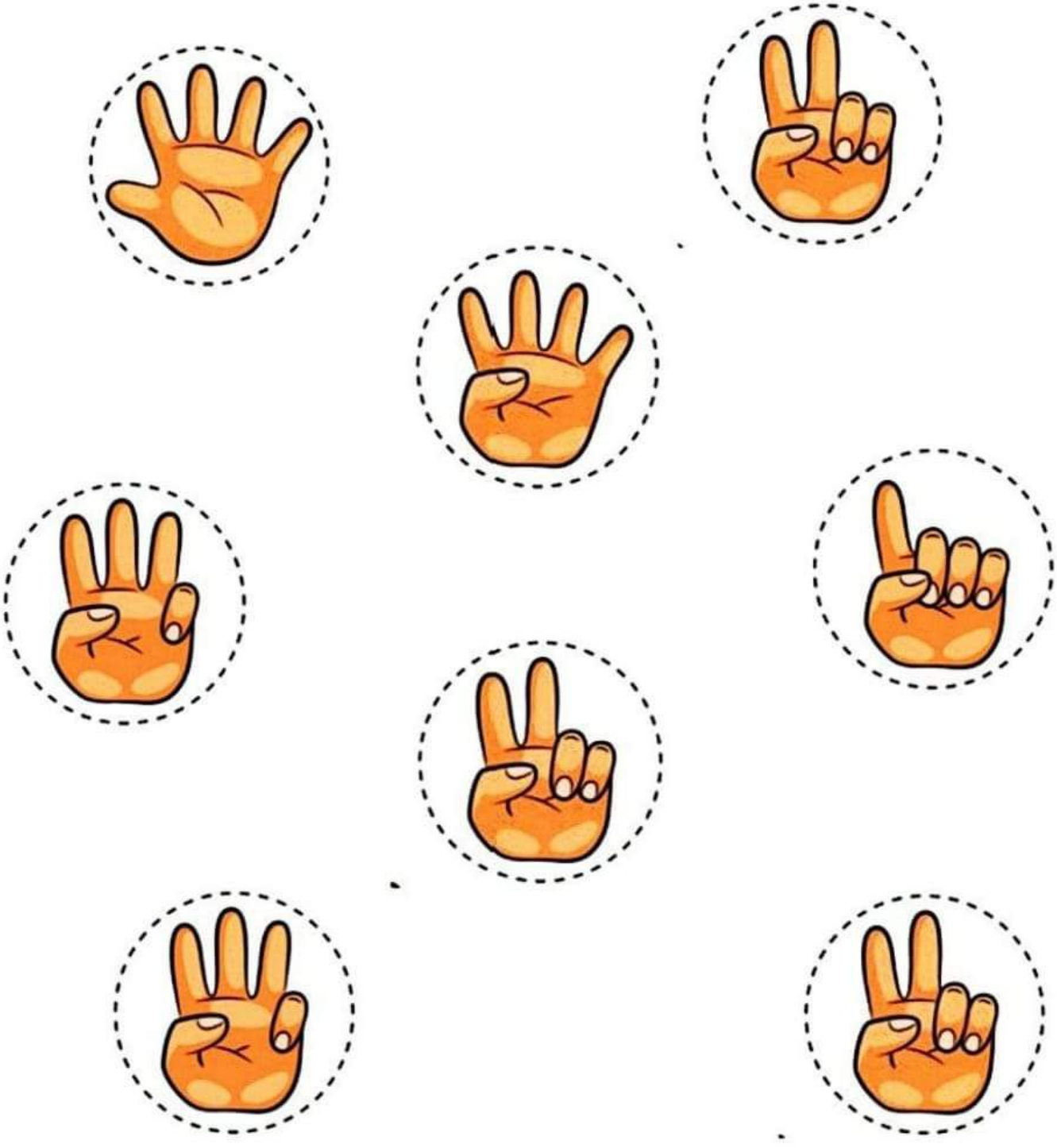

أُلَوِّنُ اليَد اَلَّتِي تُمَثِّلُ رَقْمَ 2:

هيا نتعلم

الإثنين | الثلاثاء | الأربعاء | الخميس | الجمعة | السبت | الأحد

أَلَوِّنُ المَجْمُوعَة المُتَكَوِّنَة مِن شَيْئَيْن 2:

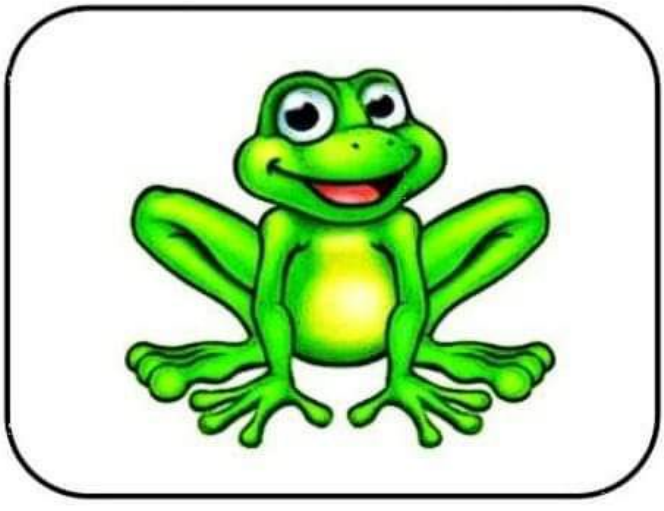

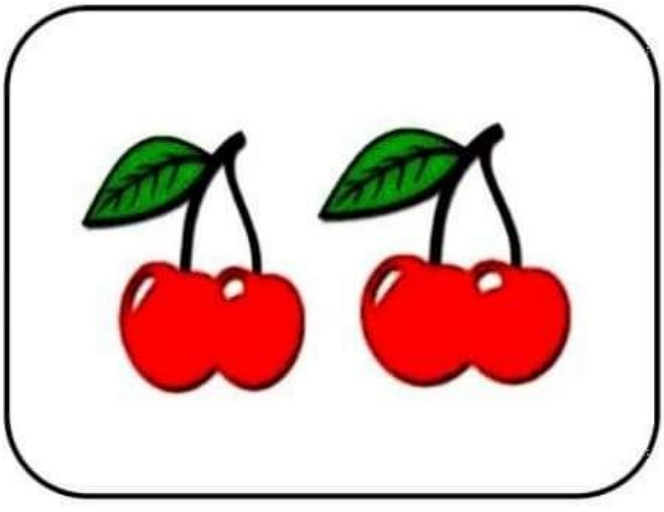

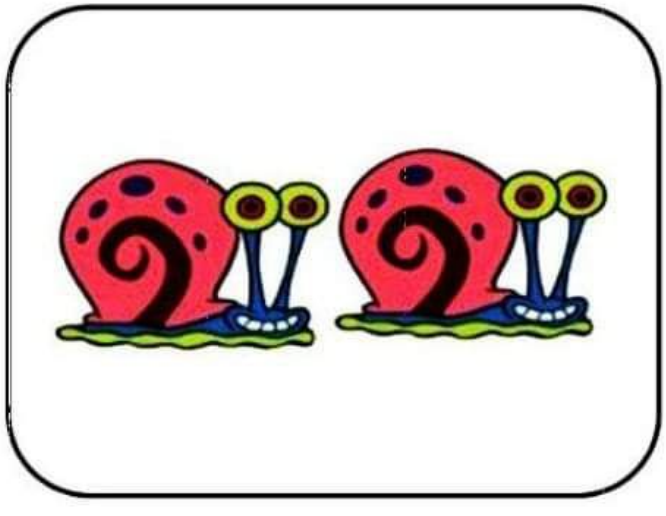

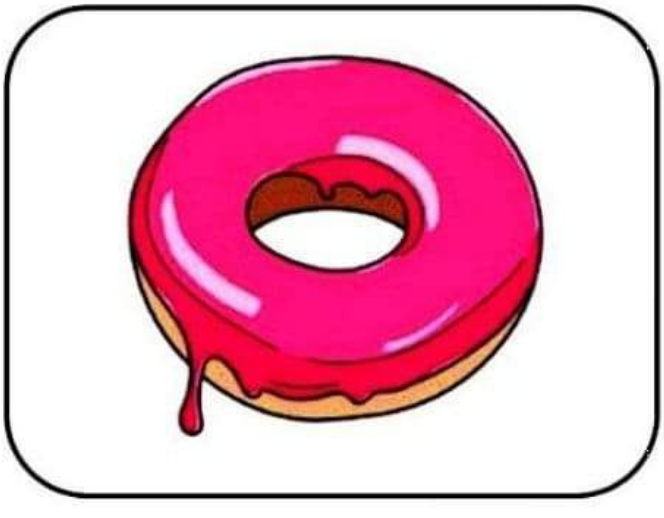

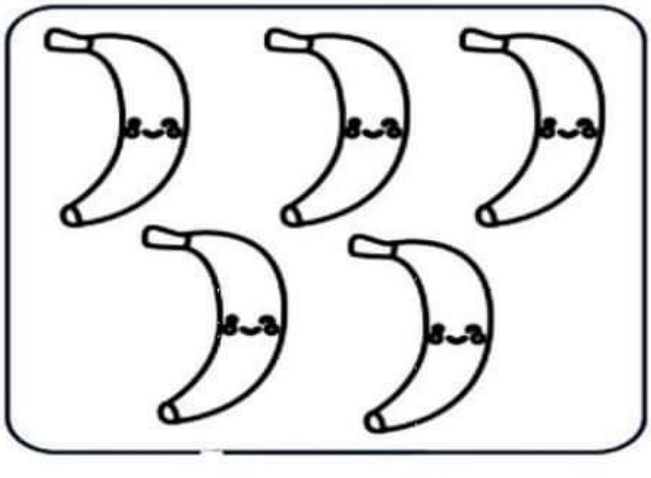

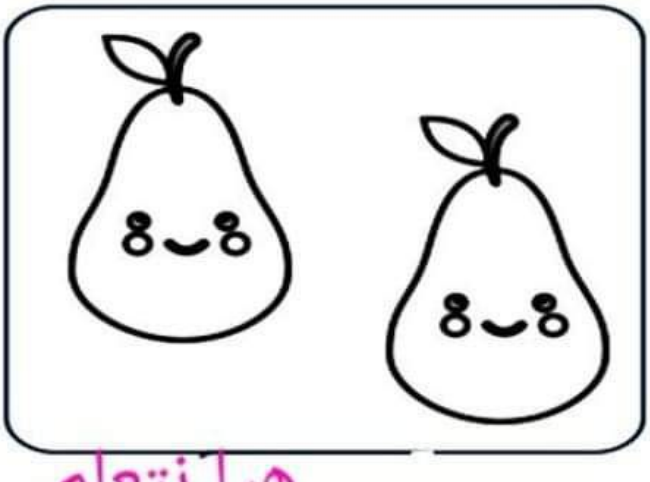

هيا نتعلم

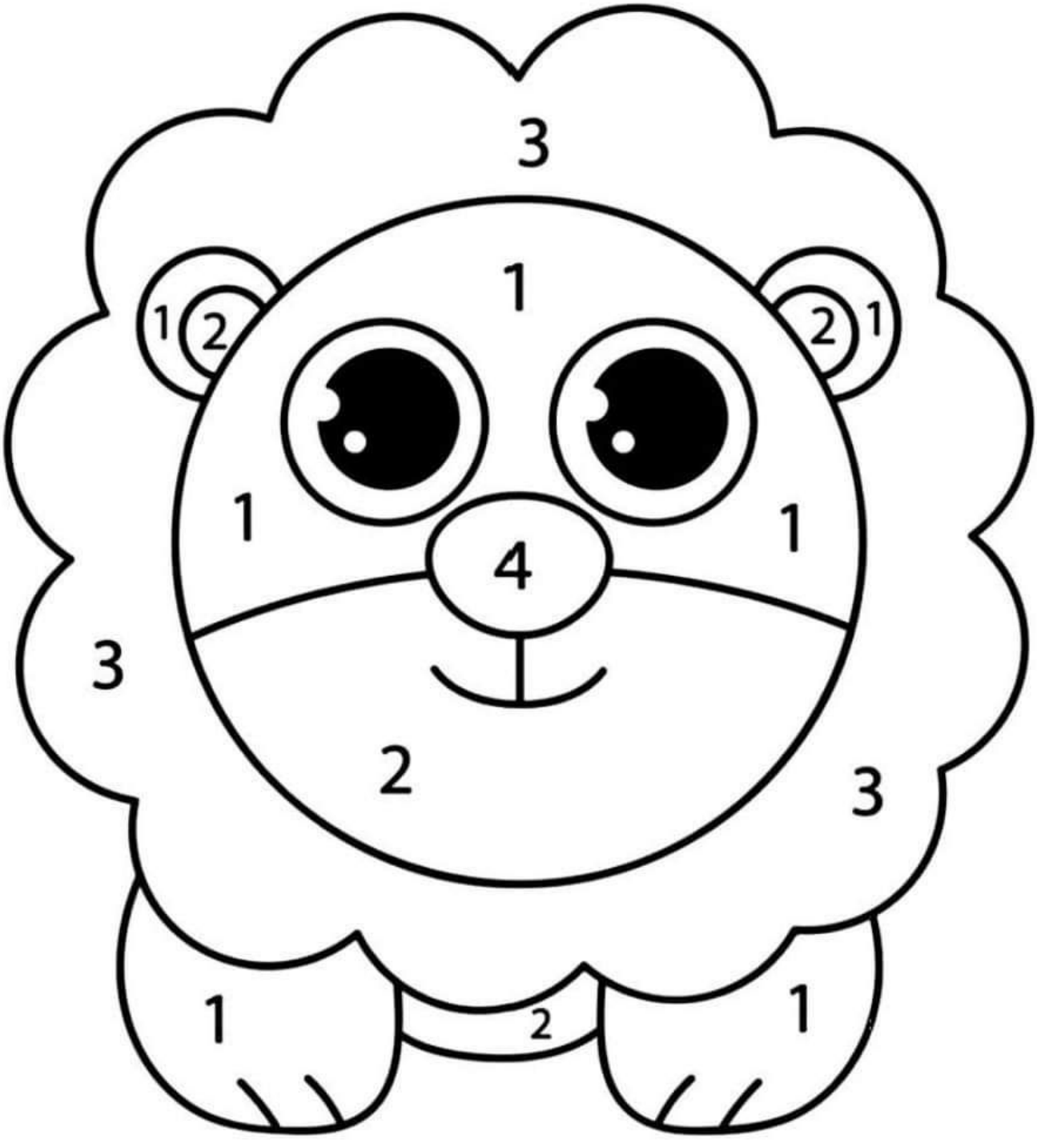

أَلَوِّنُ حَسَبَ الأَرْقَام:

1	3
2	4

هيا نتعلم

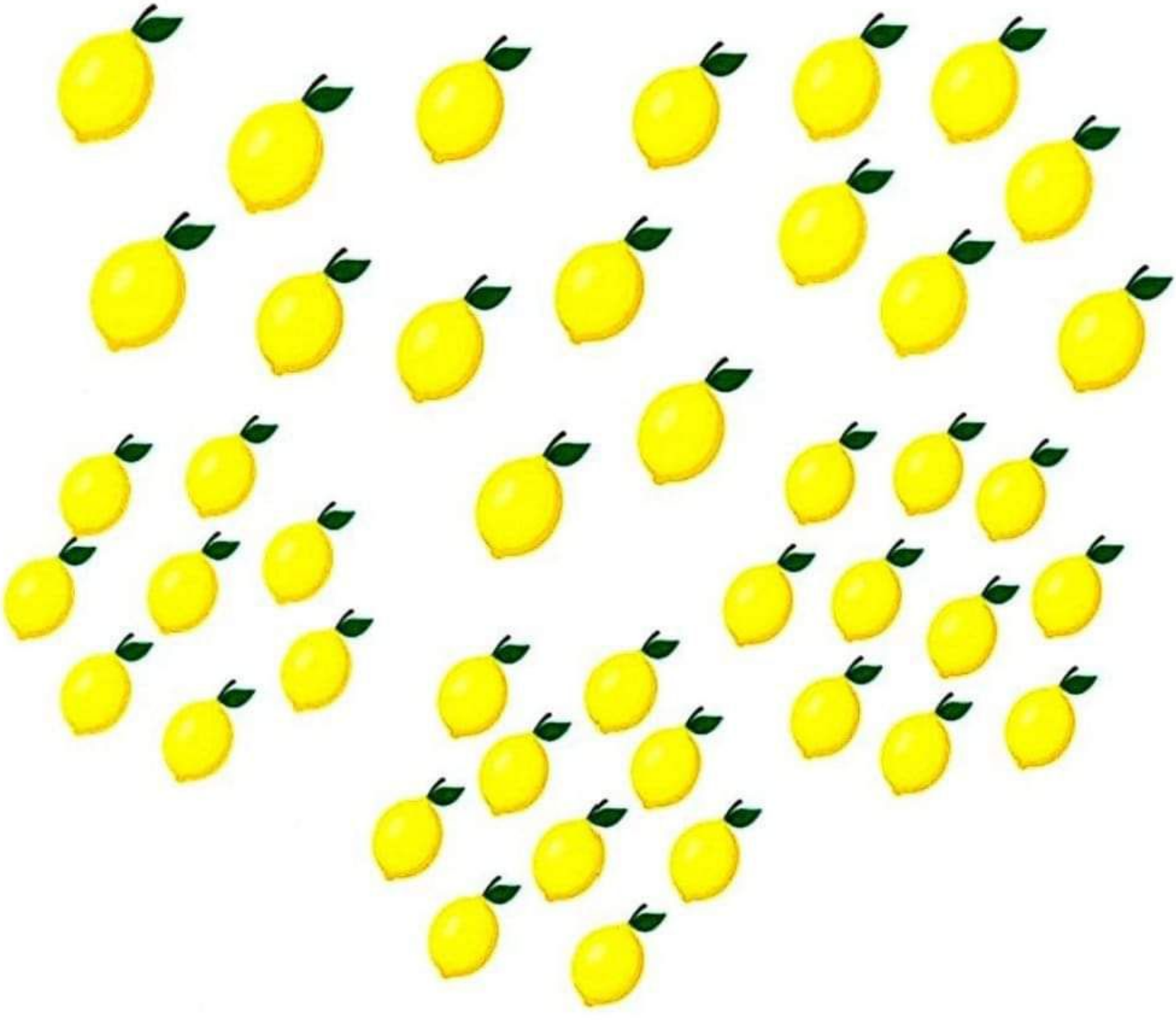

أُكَوِّنُ مَجْمُوعَات مُتَكَوِّنَةٌ مِن لَيْمُونَتَيْن 2:

هيا نتعلم

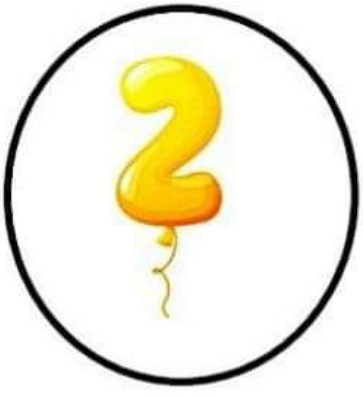

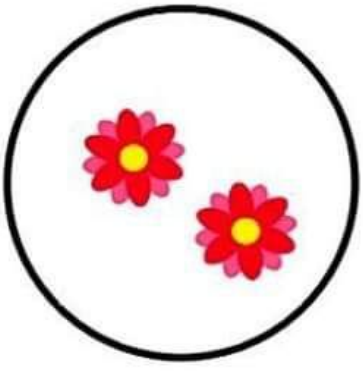

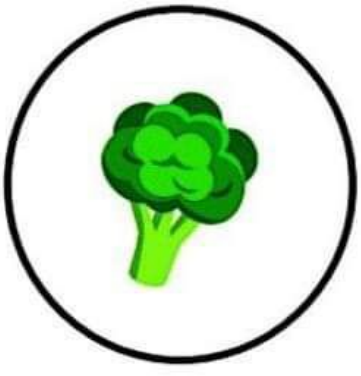

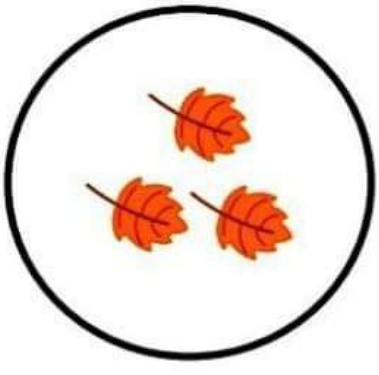

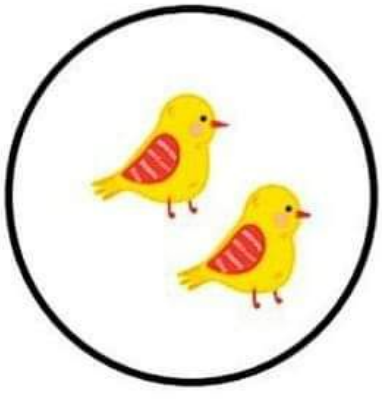

أَرْبِطُ بِسَهم رَقْمَ **2** بالمَجْمُوعَة آلَّتِي تُمَثِّلُهُ:

هيا نتعلم

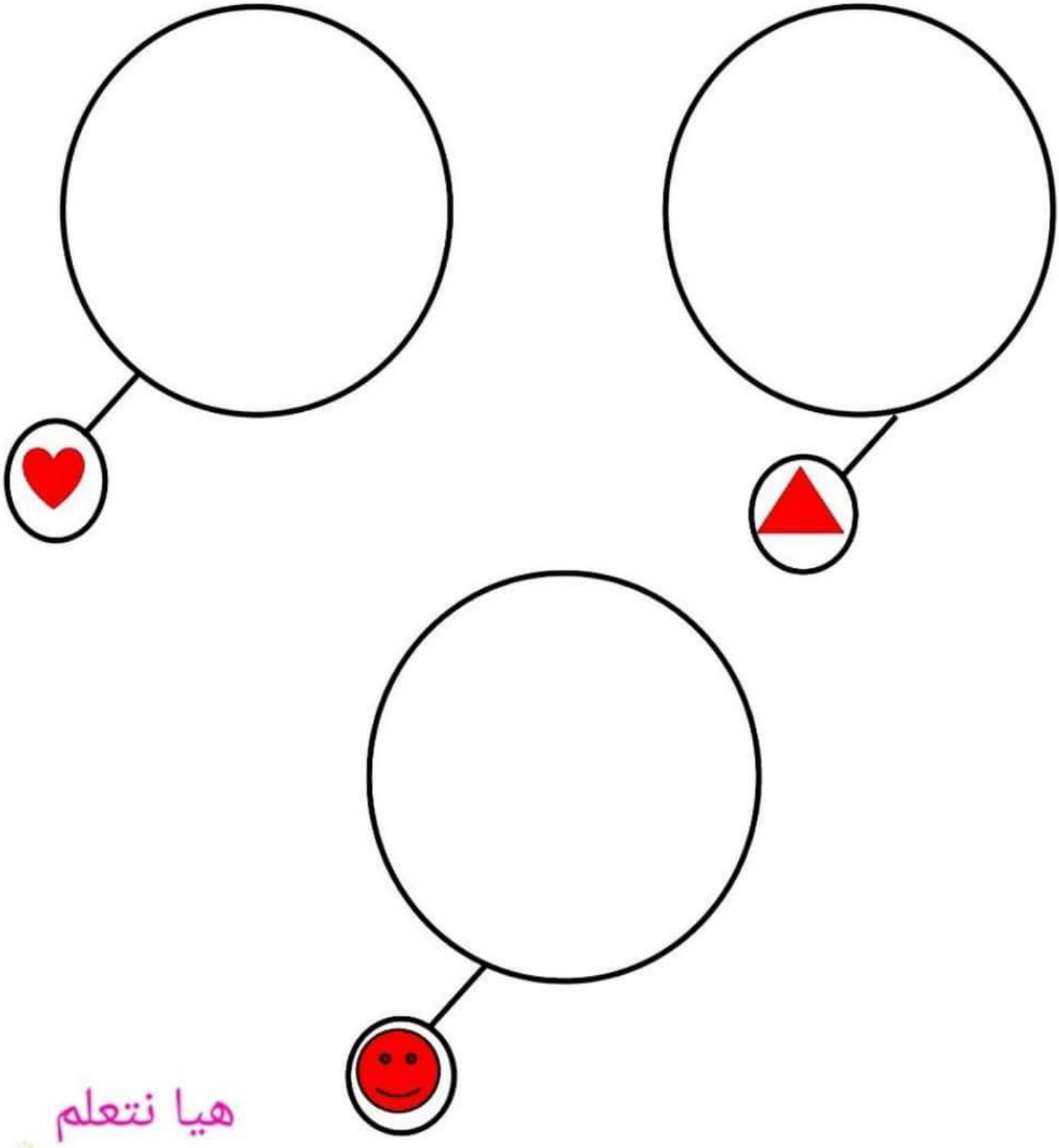

أَمَثِّلُ رَقْم 2 دَاخِل كُلّ مَجْمُوعَة حَسَبَ المَطْلُوب:

هيا نتعلم

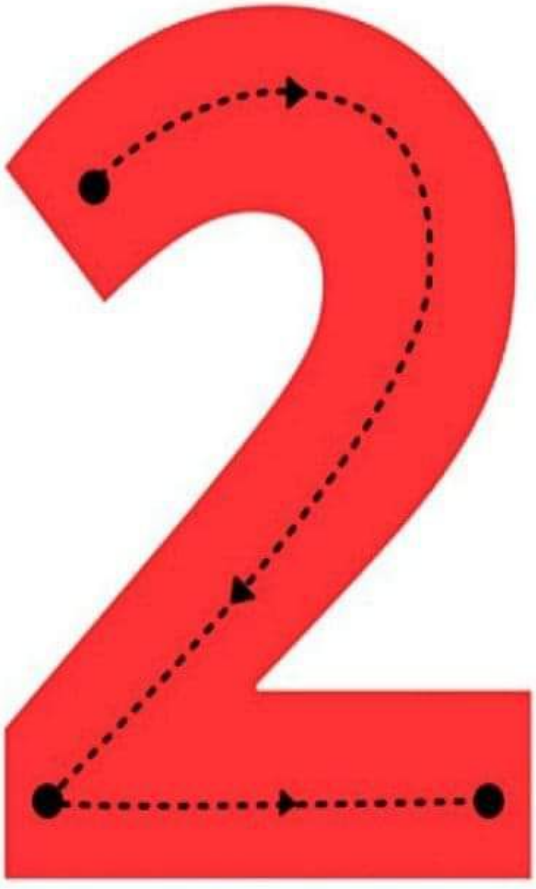

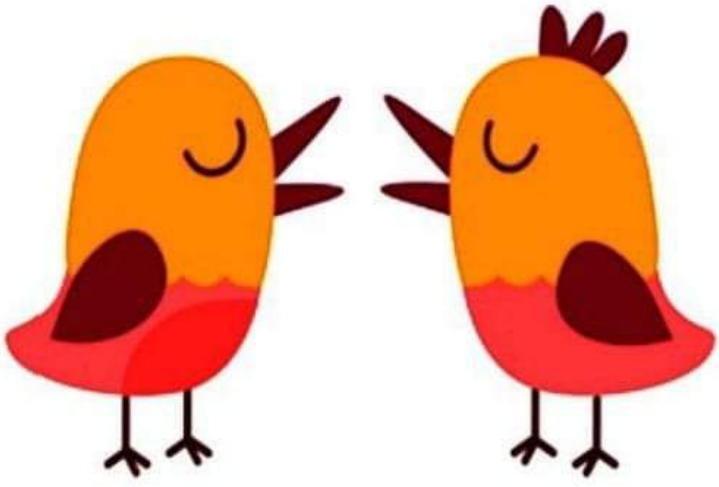

أَتَّبِعُ الأَسْهَم وَ أُحَاوِلُ كِتَابَة رَقْم 2:

2 2 2 2 2 2 2 2

2 2 2 2 2 2 2 2

هيا نتعلم

أحَاوِلُ كِتَابَة رَقْم 2:

2 2 2 2 2 2 2 2

2 2 2 2 2 2 2 2

2 2 2 2 2 2 2 2

2 2 2 2 2 2 2 2

2 2 2 2 2 2 2 2

هيا نتعلم

مراجعة الرقم 3

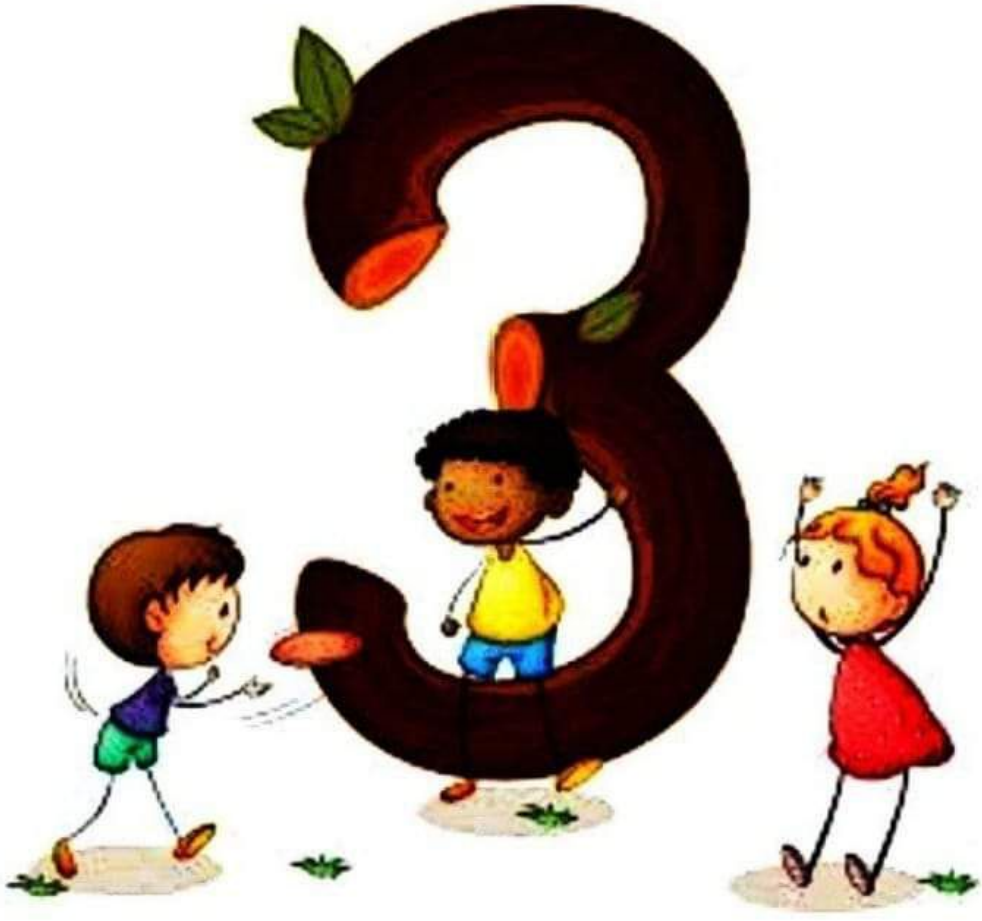

ثلاثة

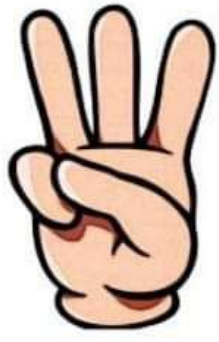

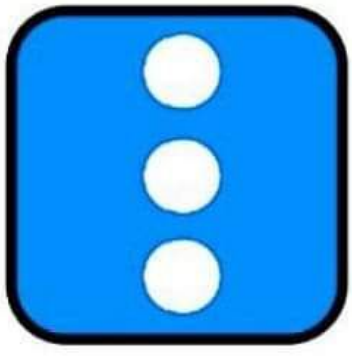

هيا نتعلم